Zadanie 1

Graniastosłup można skleić z siatki przedstawionej na rysunku:

A.

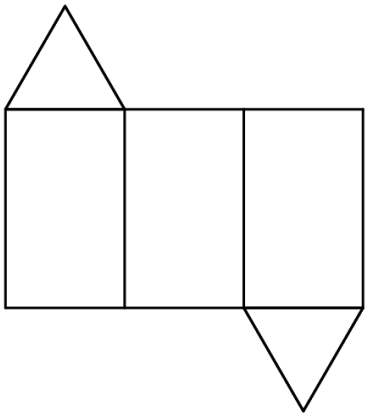

B.

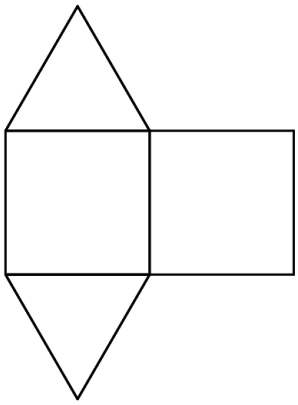

C.

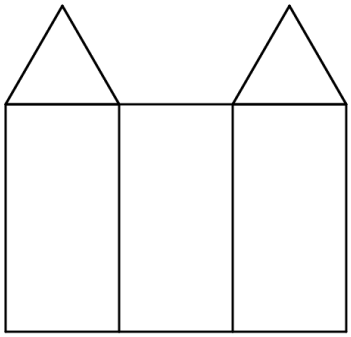

D.

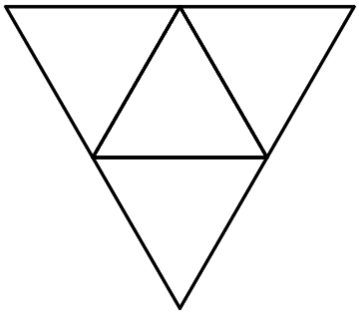

© 2021 Pi-stacja. Dokument udostępniony na licencji Creative Commons Uznanie autorstwa 4.0 Międzynarodowe (CC BY 4.0).

Zadanie 2

W prostopadłościanie jedna krawędź ma długość 16 cm, druga jest od niej cztery razy krótsza, a trzecia stanowi $\frac{3}{2}$ długości drugiej. Pole powierzchni całkowitej tego prostopadłościanu jest równe:

A. $240\ \text{cm}^2$

B. $180\ \text{cm}^2$

C. $368\ \text{cm}^2$

D. $260\ \text{cm}^2$

© 2021 Pi-stacja. Dokument udostępniony na licencji Creative Commons Uznanie autorstwa 4.0 Międzynarodowe (CC BY 4.0).

Zadanie 3

Oblicz objętość prostopadłościanu, którego jedna ściana ma wymiary 3 dm x 40 cm, a suma długości wszystkich krawędzi jest równa $4{,}8$ m.

© 2021 Pi-stacja. Dokument udostępniony na licencji Creative Commons Uznanie autorstwa 4.0 Międzynarodowe (CC BY 4.0).

Zadanie 4

Ostrosłup i graniastosłup prosty mają takie same podstawy, ale wysokość graniastosłupa jest trzykrotnie większa niż wysokość ostrosłupa. Objętość ostrosłupa wynosi $20\ cm^3$. Objętość graniastosłupa wynosi:

A. $150\ cm^3$

B. $180\ cm^3$

C. $200\ cm^3$

D. $220\ cm^3$

© 2021 Pi-stacja. Dokument udostępniony na licencji Creative Commons Uznanie autorstwa 4.0 Międzynarodowe (CC BY 4.0).

Zadanie 5

Pole podstawy graniastosłupa prawidłowego czworokątnego jest o 75% mniejsze od jego pola powierzchni całkowitej. Jaką wysokość ma ten graniastosłup, jeżeli wiadomo, że jego pole powierzchni całkowitej jest równe $144\ \text{cm}^2$?

A. 7 cm

B. 2 cm

C. 3 cm

D. 3,5 cm

© 2021 Pi-stacja. Dokument udostępniony na licencji Creative Commons Uznanie autorstwa 4.0 Międzynarodowe (CC BY 4.0).

Zadanie 6

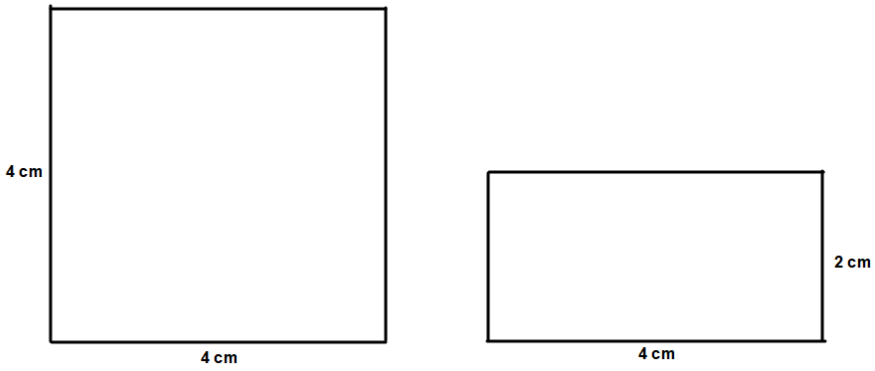

Na rysunku przedstawiono dwie różne ściany prostopadłościanu. Jedna jest kwadratem o boku 4 cm, druga prostokątem o bokach 2 cm i 4 cm.

Oceń prawdziwość zdań. Zaznacz P - jeśli zdanie jest prawdziwe lub F - jeśli jest fałszywe.

Suma długości wszystkich krawędzi prostopadłościanu jest równa 28 cm.	P	F
Pole całkowite wynosi 16 cm^2.	P	F
Objętość prostopadłościanu to 32 cm^3.	P	F

© 2021 Pi-stacja. Dokument udostępniony na licencji Creative Commons Uznanie autorstwa 4.0 Międzynarodowe (CC BY 4.0).

Zadanie 7

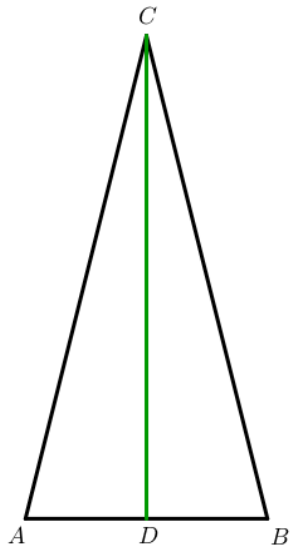

Trójkąt przedstawiony na rysunku jest ścianą boczną ostrosłupa prawidłowego sześciokątnego.

$|CD| = \frac{3\sqrt{15}}{2}$ cm, $|AC| = 6$ cm.

Oblicz pole powierzchni całkowitej tego ostrosłupa.

Zapisz obliczenia.

© 2021 Pi-stacja. Dokument udostępniony na licencji Creative Commons Uznanie autorstwa 4.0 Międzynarodowe (CC BY 4.0).

Zadanie 8

Do naczynia o objętości $960\ \text{cm}^3$ wlano $0{,}768$ l wody. Jaka część naczynia pozostała pusta?

A. $\frac{4}{5}$

B. $0{,}192$

C. $\frac{1}{5}$

D. $\frac{1}{10}$

© 2021 Pi-stacja. Dokument udostępniony na licencji Creative Commons Uznanie autorstwa 4.0 Międzynarodowe (CC BY 4.0).

Sprawdź się!

Zadanie 1

W ciągu tygodnia prostopadłościenny zbiornik o podstawie 2 m x 4 m i wysokości 60 cm, przeznaczony do zbierania deszczówki, został napełniony w 75%. Ile wody znajduje się obecnie w tym zbiorniku?

A. 3,6 l

B. 36 l

C. 360 l

D. 3600 l

© 2021 Pi-stacja. Dokument udostępniony na licencji Creative Commons Uznanie autorstwa 4.0 Międzynarodowe (CC BY 4.0).

Zadanie 2

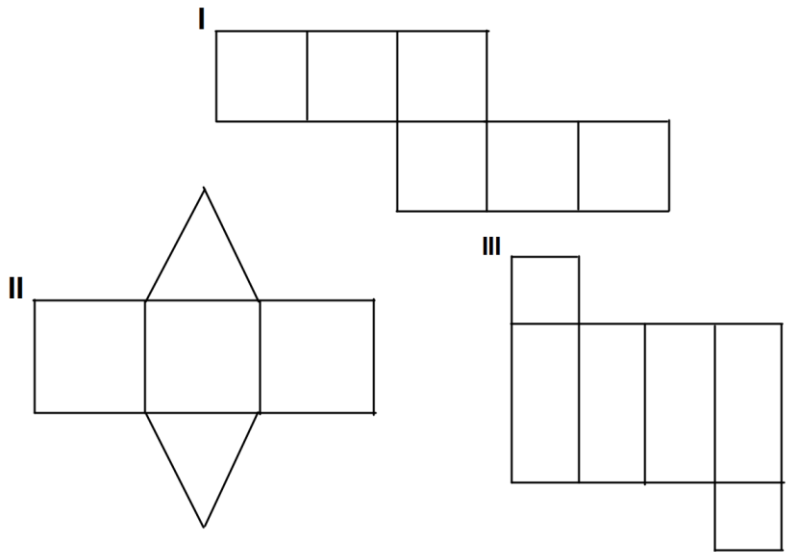

Który rysunek przedstawia siatkę graniastosłupa prawidłowego:

A. tylko I i II

B. tylko II i III

C. wszystkie

D. tylko I i III

© 2021 Pi-stacja. Dokument udostępniony na licencji Creative Commons Uznanie autorstwa 4.0 Międzynarodowe (CC BY 4.0).

Zadanie 3

Obwód kwadratowej podstawy prostopadłościanu jest równy 12 cm. Suma długości wszystkich krawędzi bryły wynosi 6 dm. Objętość bryły wynosi:

A. 9 cm^2

B. 18 cm^2

C. 81 cm^2

D. 90 cm^2

© 2021 Pi-stacja. Dokument udostępniony na licencji Creative Commons Uznanie autorstwa 4.0 Międzynarodowe (CC BY 4.0).